Zajęcia świetlicowe, 7 maja 2020 r.

1.

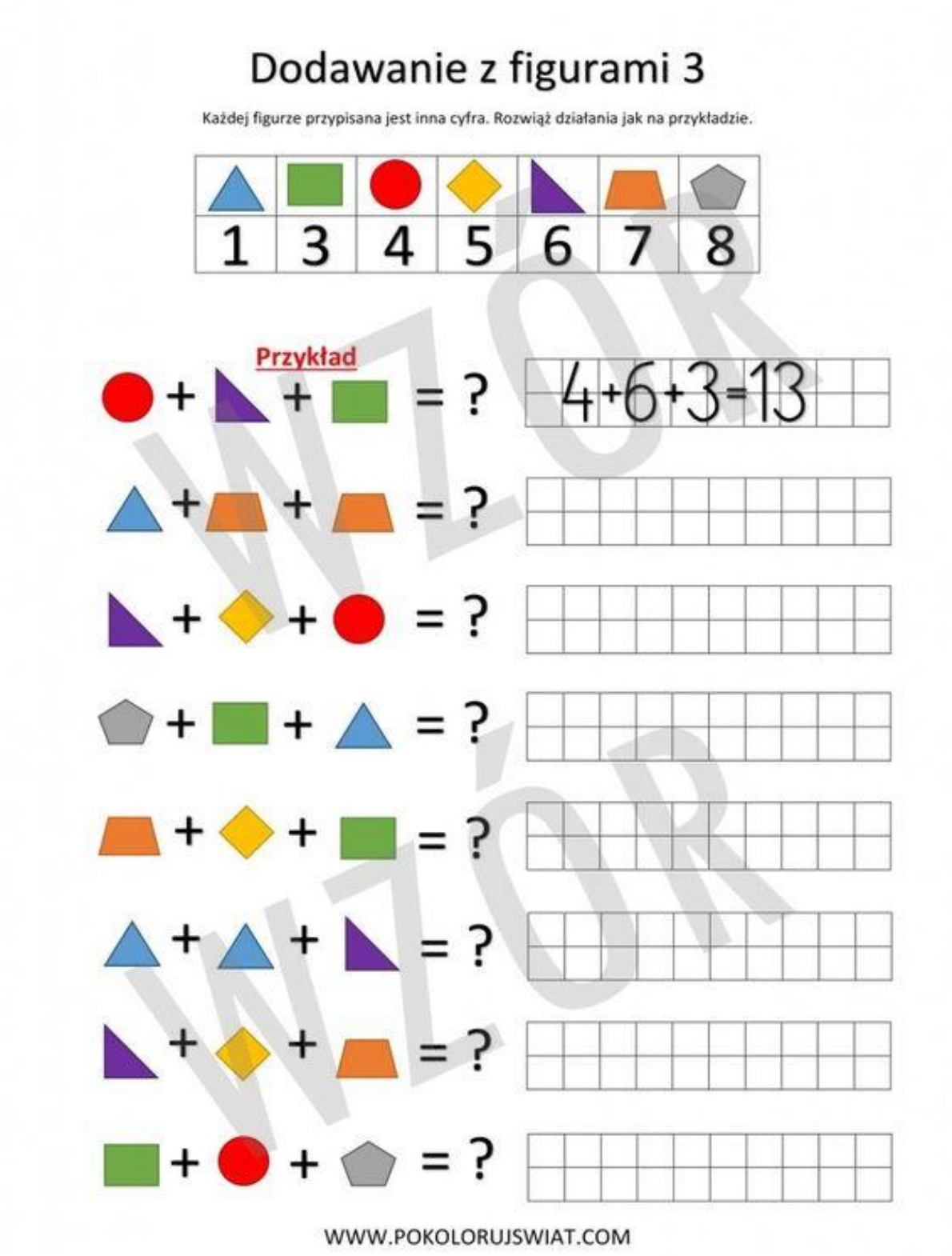

Rozszyfruj figury i oblicz działania

2.

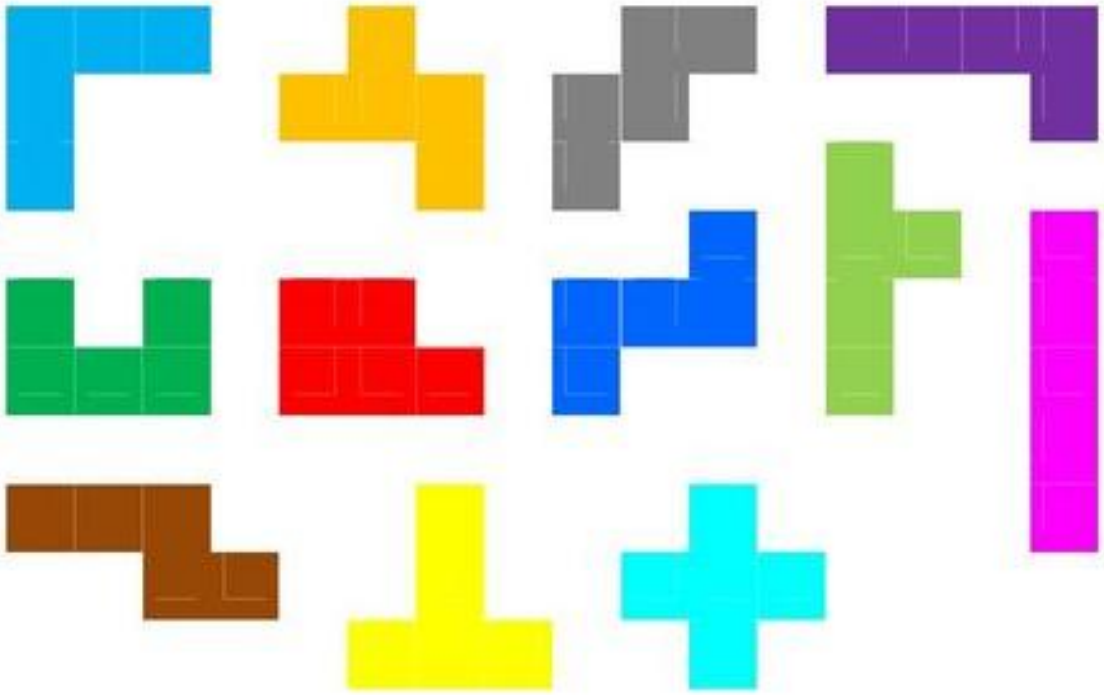

Pokoloruj wg zaproponowanych kształtów

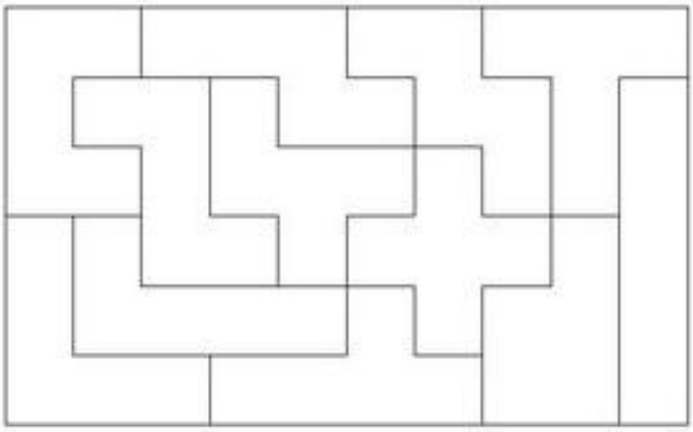

Si los colores de tus figuras son diferentes, puedes colorearlas en la siguiente plantilla.

MATEMÁTICA

1-

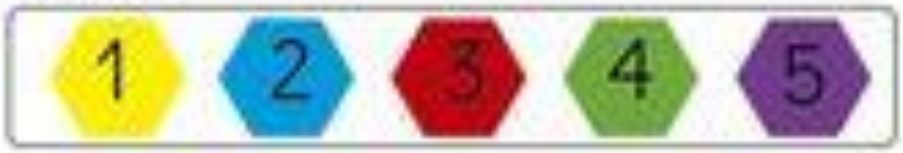

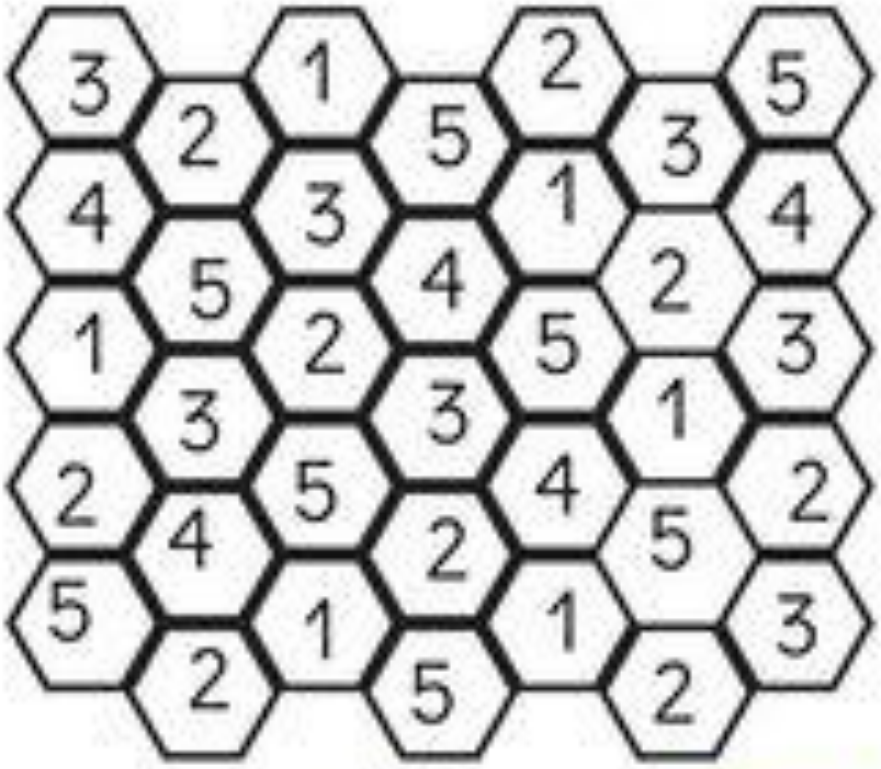

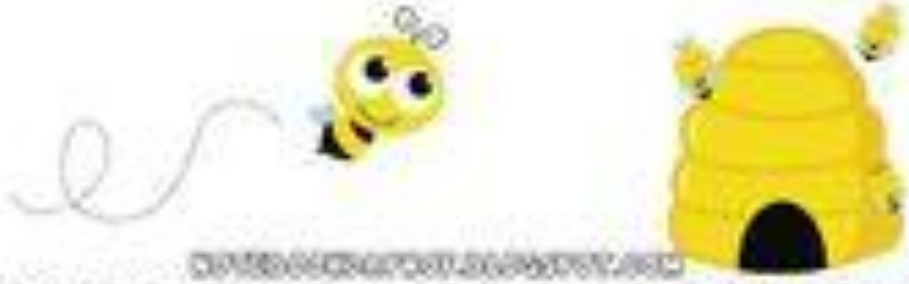

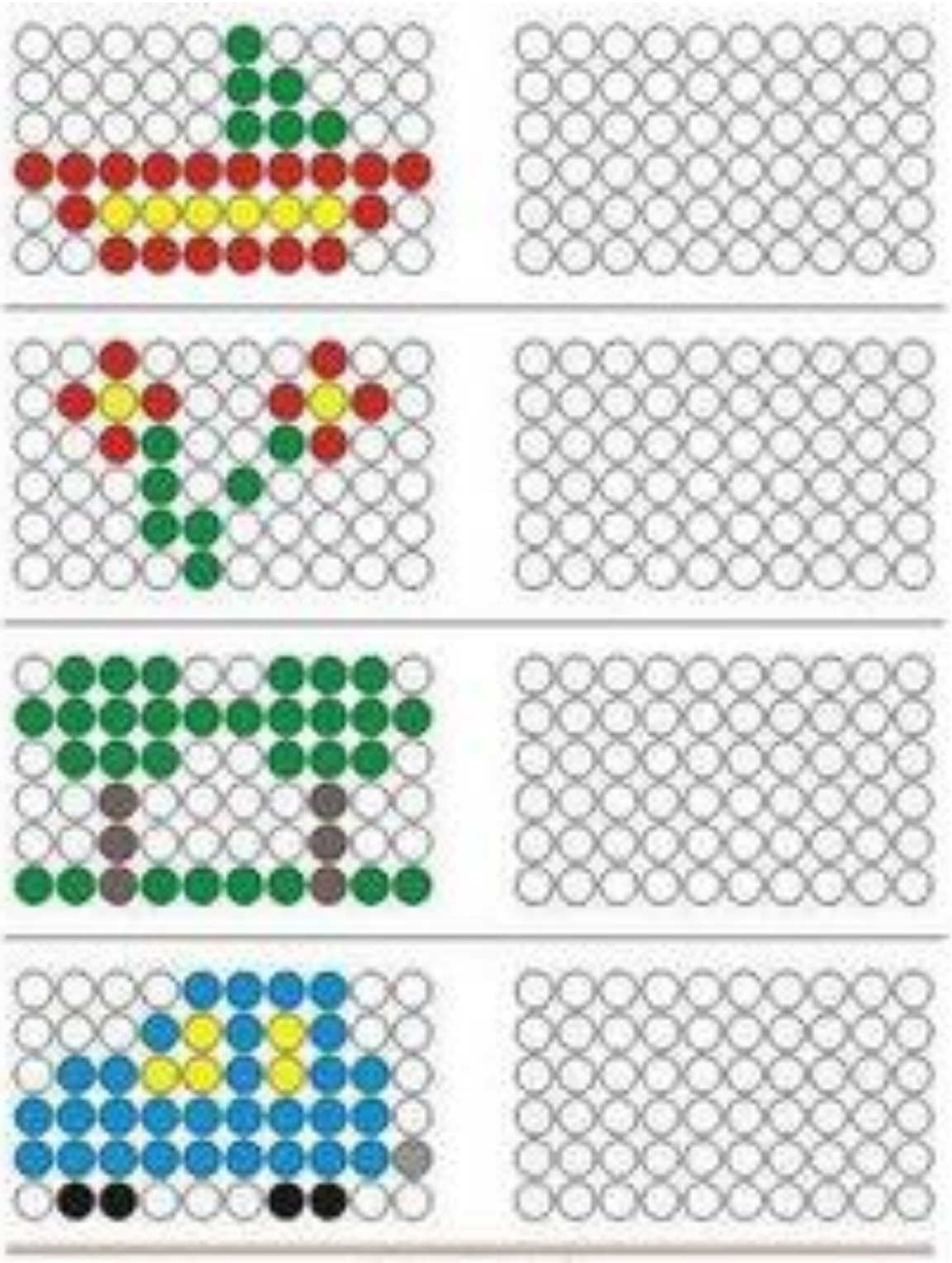

PINTE: